配色課題④　三属性の対比の配色

色相の対比

「　　」

トーナルカラーの番号を
書いてください。

色相の対比

「　　」

トーナルカラーの番号を
書いてください。

色相の対比

「　　」

トーナルカラーの番号を
書いてください。

つくった意図と感想

・